Énigm'Oise

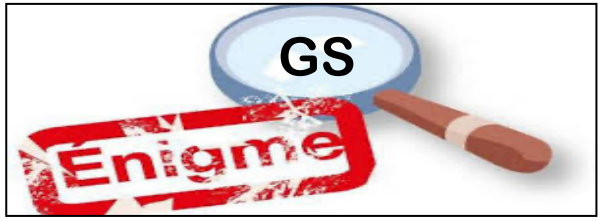

semaine 1

jour 1

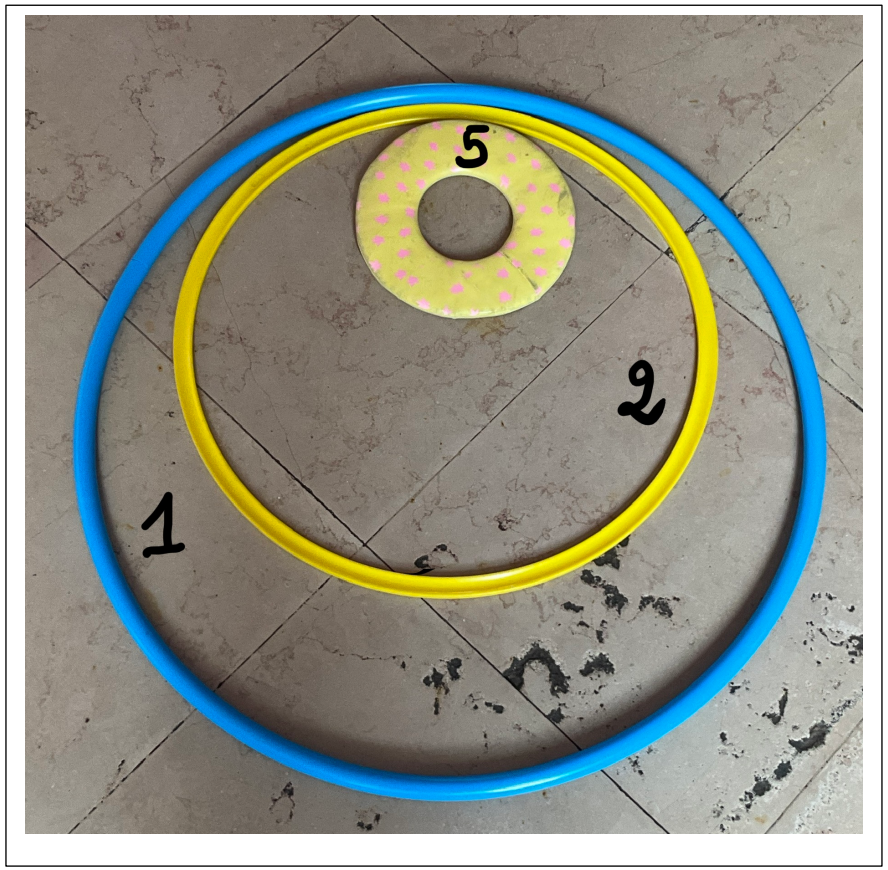

Avec 2 balles Enzo obtient 10 points, dessine les balles.

Avec 3 balles Clara obtient 10 points, dessine les balles.

Trouve au moins une solution.

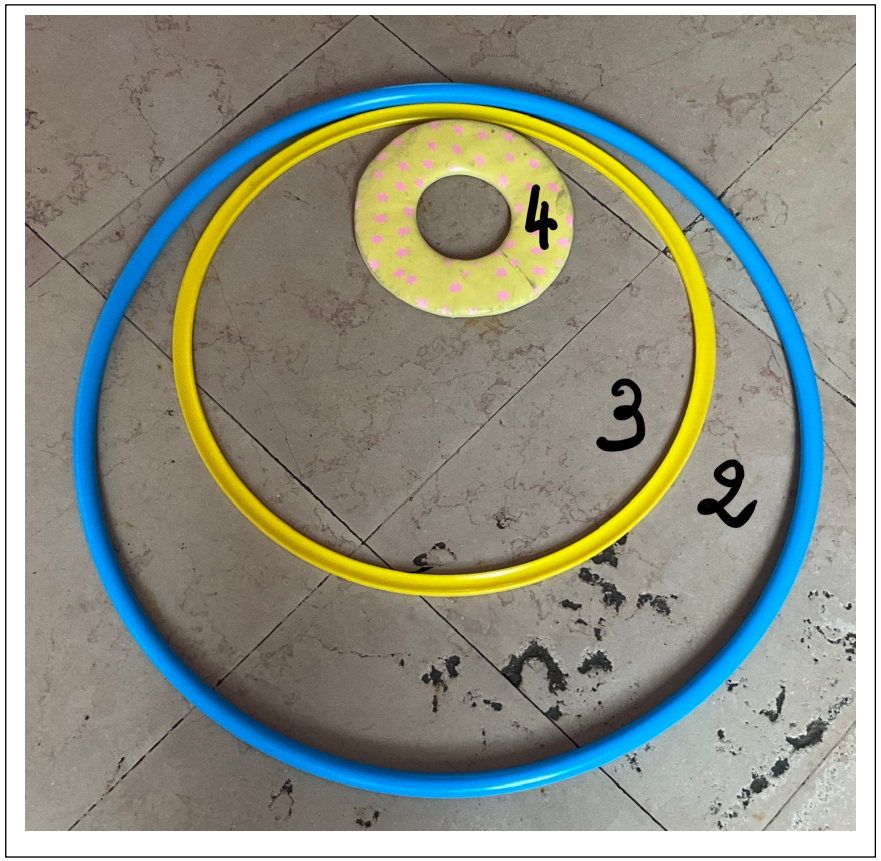

Énigm'Oise

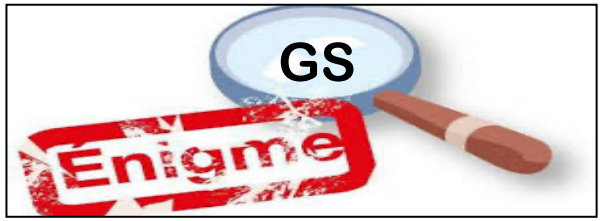

semaine 1

jour 2

Complète le carré magique pour que la somme des nombres de chaque ligne verticale et de chaque ligne horizontale soit égale à 9.

		2
	3	2
4	0	

Énigm'Oise

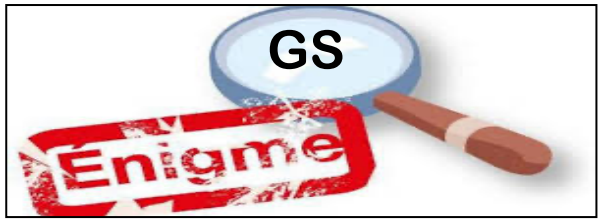

semaine1

jour 3

Complète pour obtenir 10 points sur chaque domino.

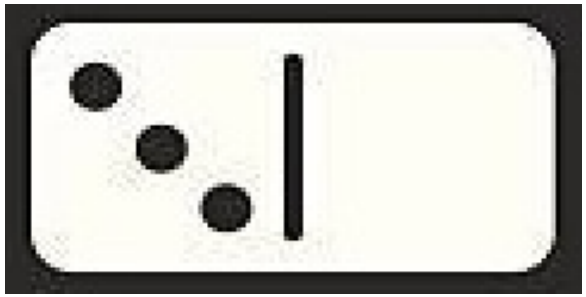

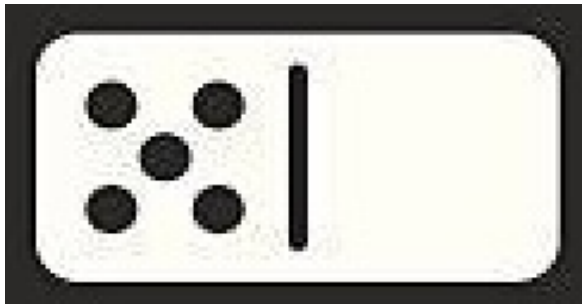

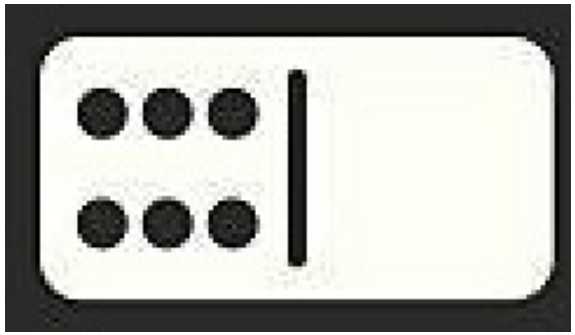

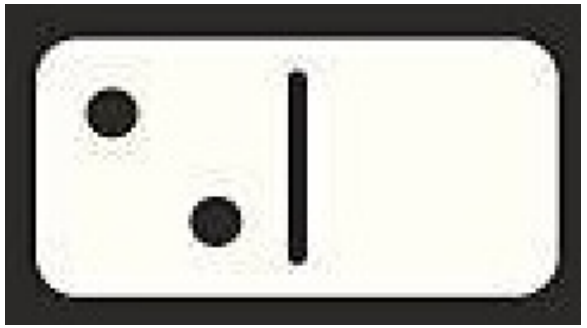

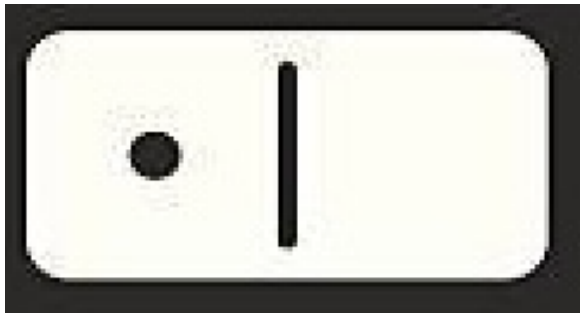

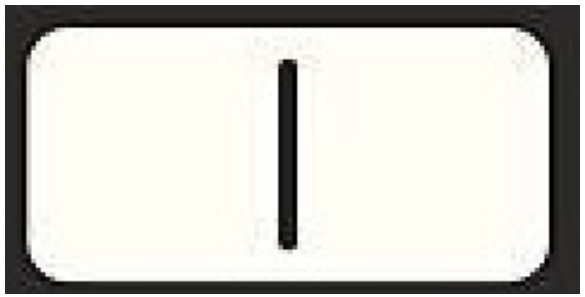

Énigm'Oise

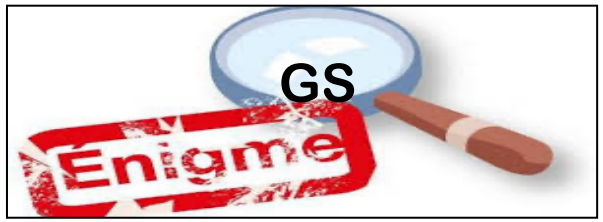

semaine 1

jour 4

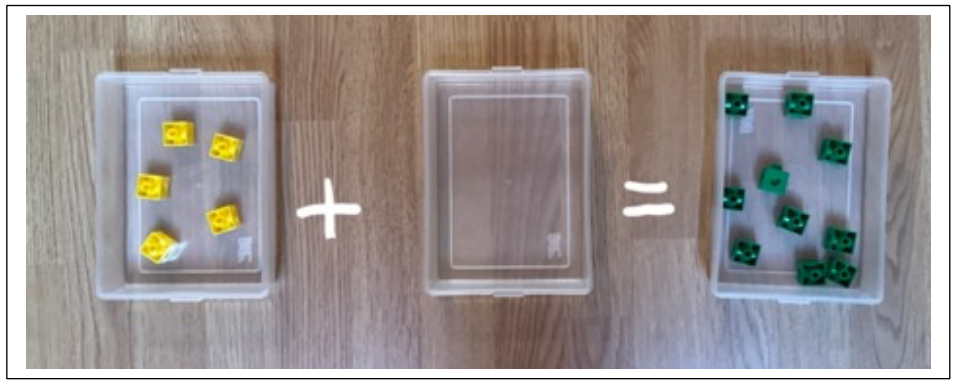

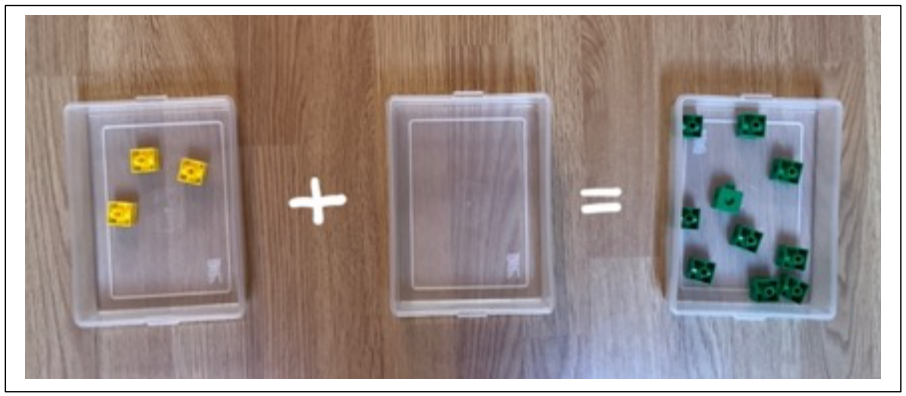

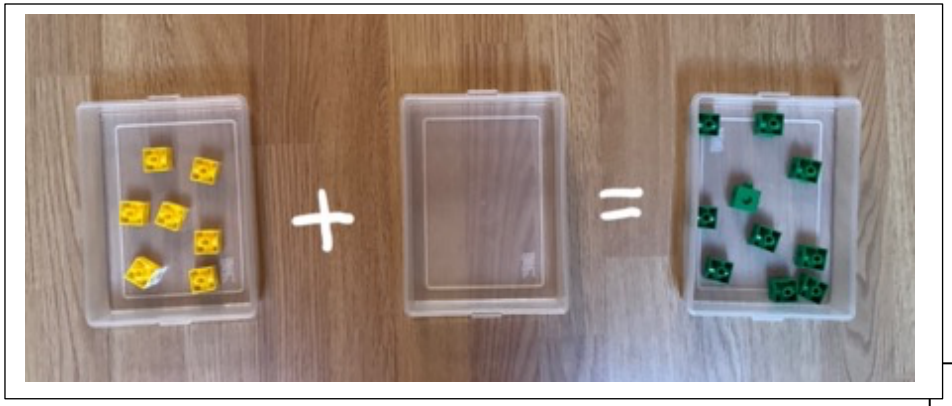

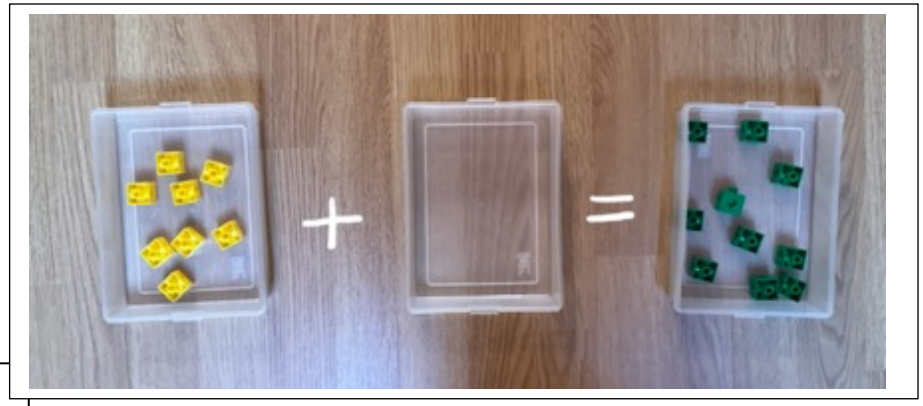

Complète les additions à trous.