Énigm'Oise

Solution

CM1

Semaine 2

Jour 1

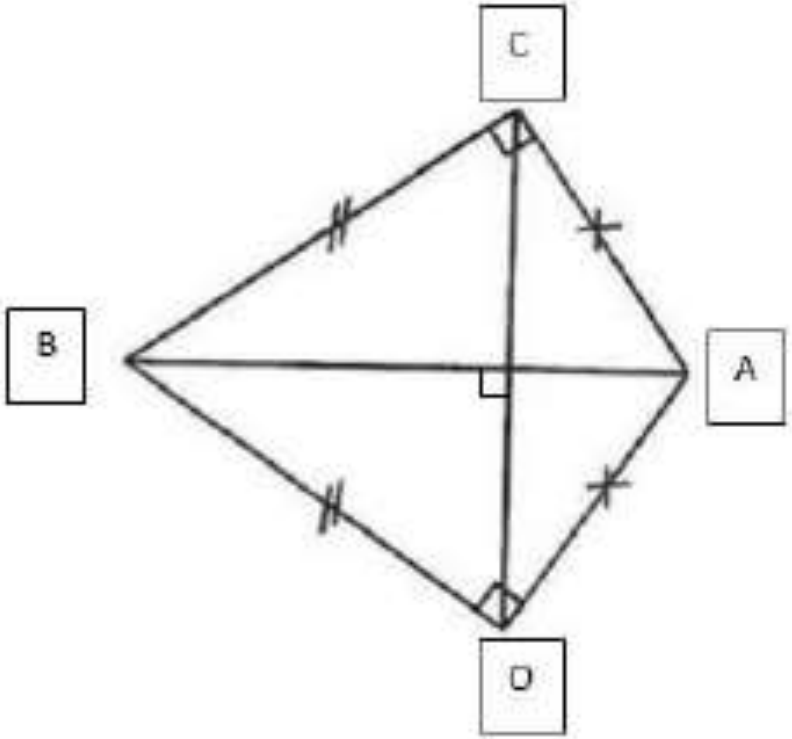

Énigm'Oise

Solution

CM1

Semaine 2

Jour 2

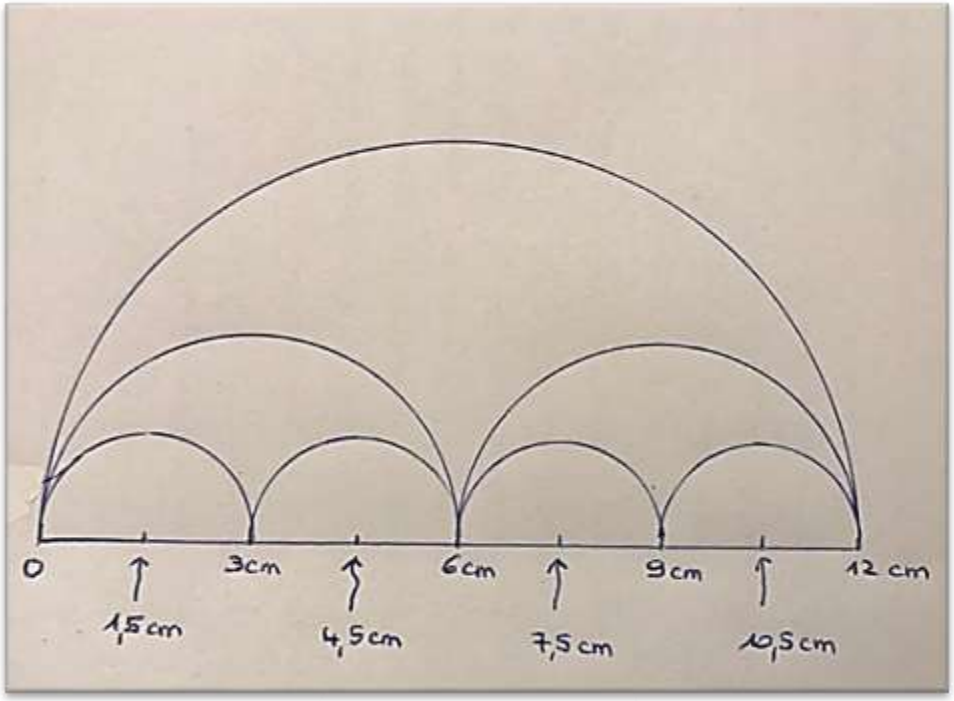

Énigm'Oise

Solution

CM1

Semaine 2

Jour 3

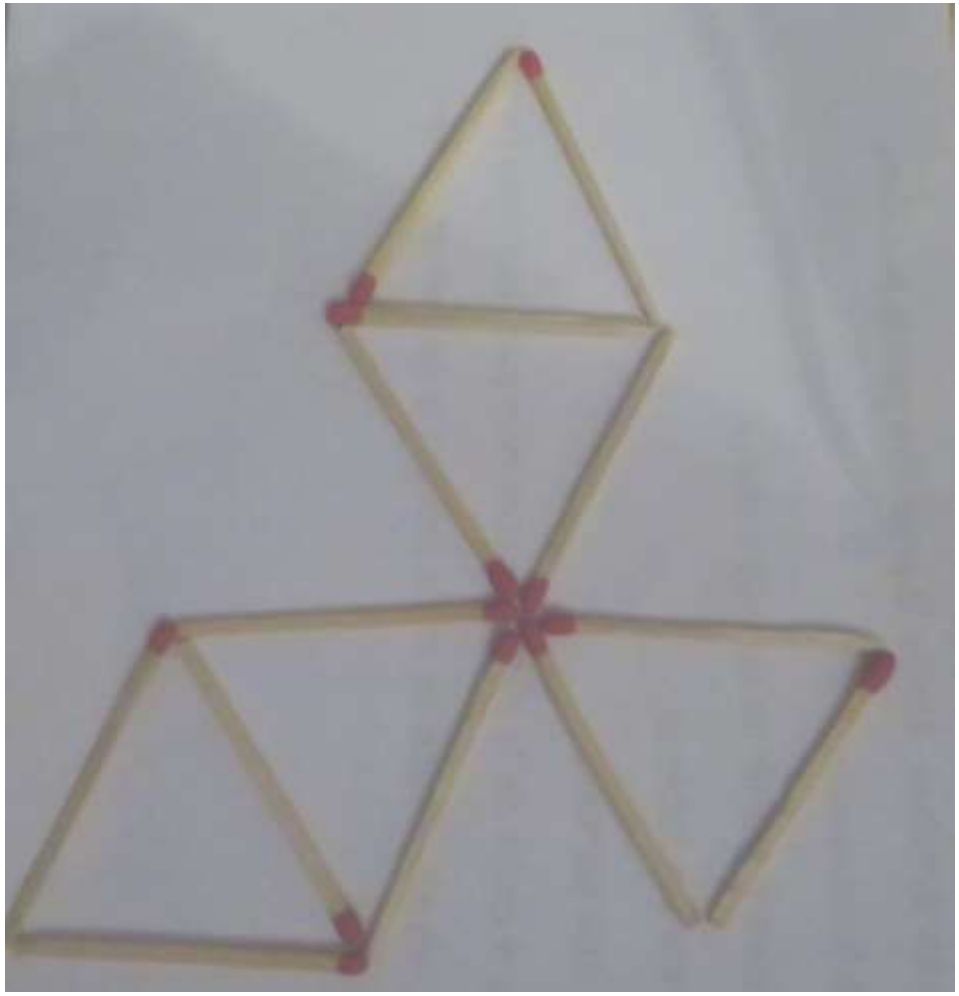

GD Maths Oise

Énigm'Oise

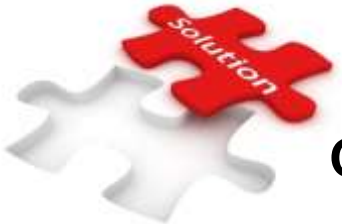

CM1

Semaine 2

Jour 4

1. Trace un rectangle ABCD tel que AB= 10,5cm et CD = 7cm.

2. Trace I milieu de BC et J milieu de DA. Trace [IJ].

3. Place un point O tel que IO = 4cm.

4. Trace un cercle de centre O et de diamètre 4,5 cm.

5. Colorie en rouge la partie supérieure du cercle et la partie inférieure du rectangle.