Énigm'Oise

CP

Énigme

semaine 6

jour 1

Léger comme une plume

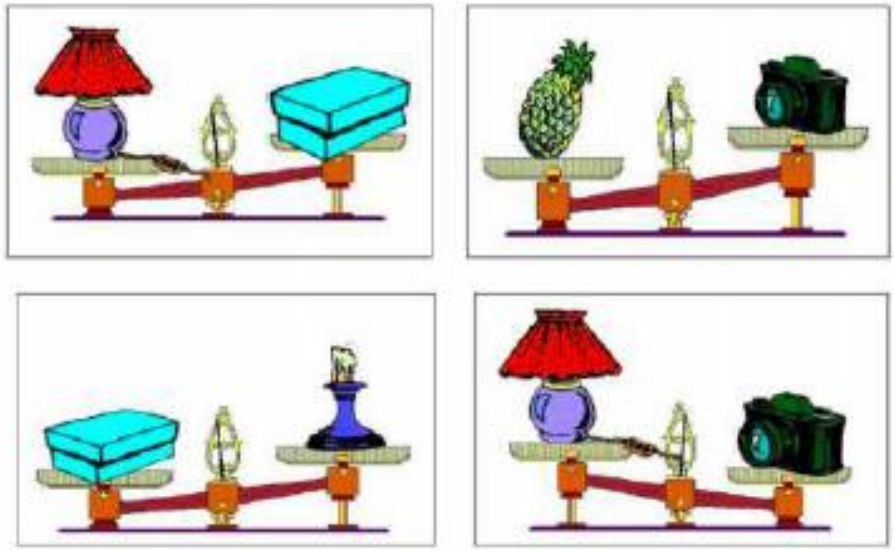

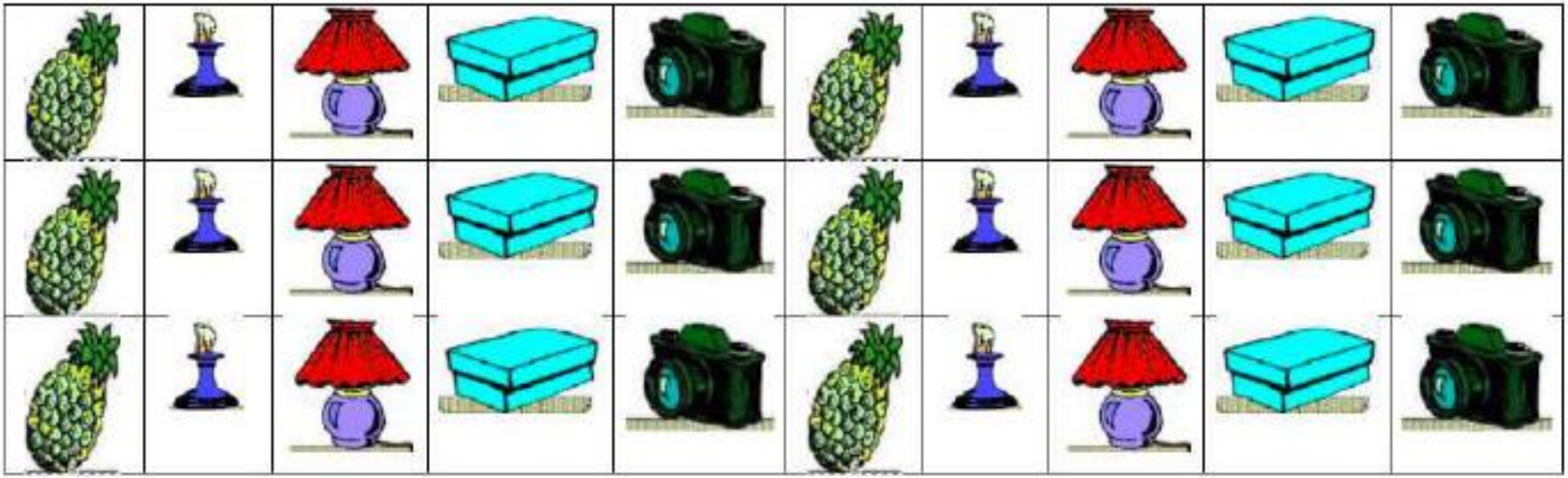

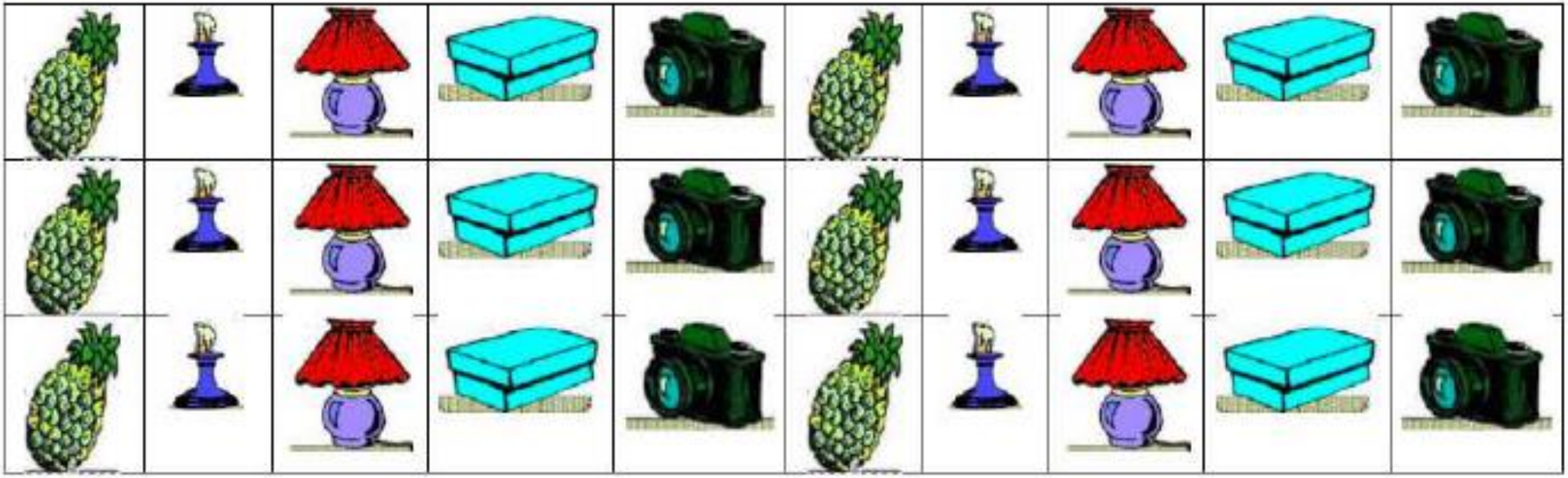

Les enfants ont pesé des objets avec une balance à plateaux. Ils ont pris des photos de leurs expériences.

Range les objets du plus léger au plus lourd.

source: Groupe départemental Maths 38

GD Maths Oise

GD Maths Oise

Énigm'Oise

CP

Énigme

semaine 6

jour 2

Le chemin le plus court

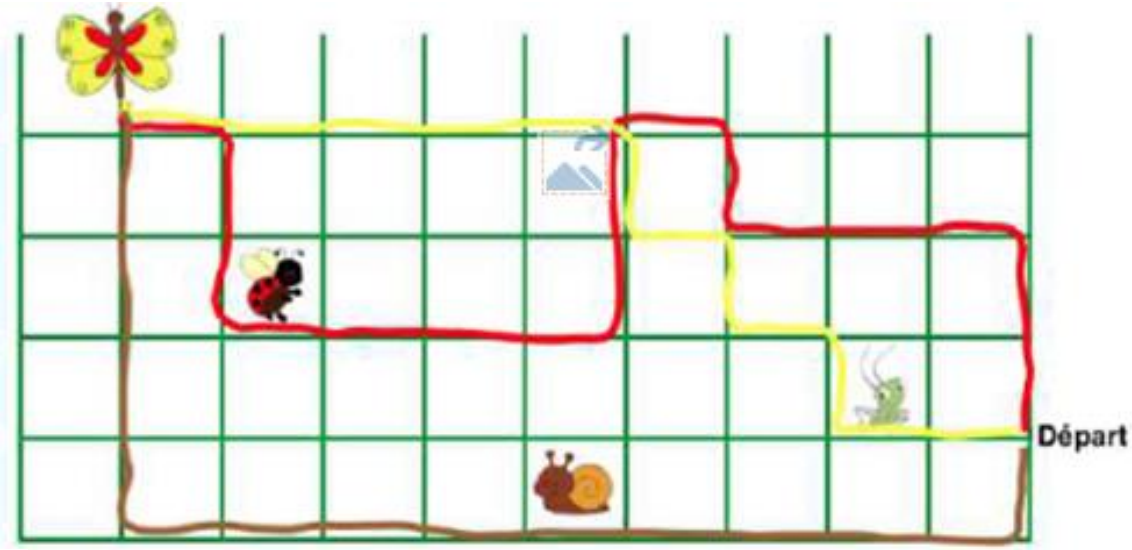

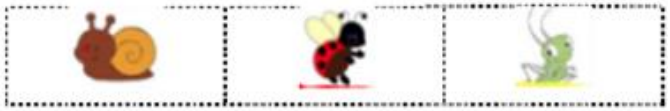

Théo l'escargot, Gédéon le grillon et Annabelle la coccinelle ont rendez-vous avec Léon le papillon. Ils partent tous du même endroit mais choisissent chacun un chemin différent.

Range les animaux du plus lent au plus rapide.

http://gdm-02.etab.ac-lille.fr/Enigmathiq/

GD Maths Oise

pièces à découper :

Énigm'Oise

CP

Énigme

semaine 6

jour 3

Les contenants

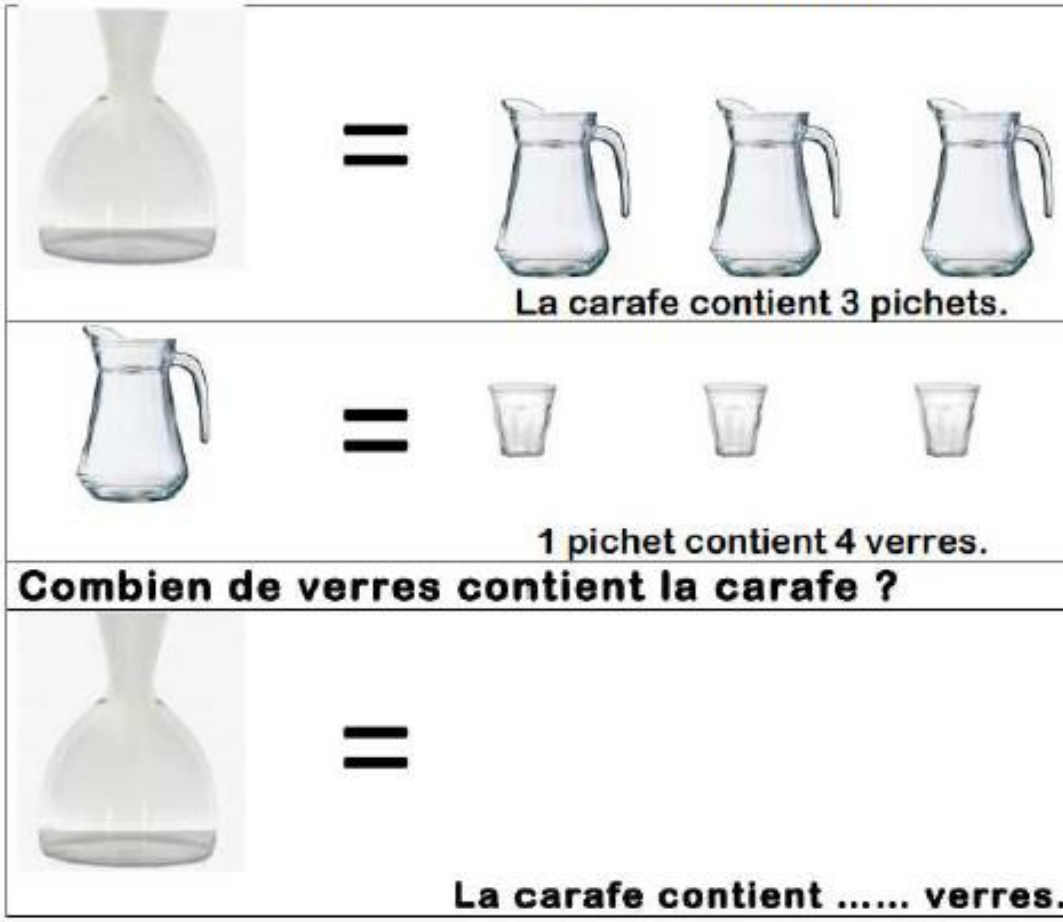

Source : GDM 60

GD Maths Oise

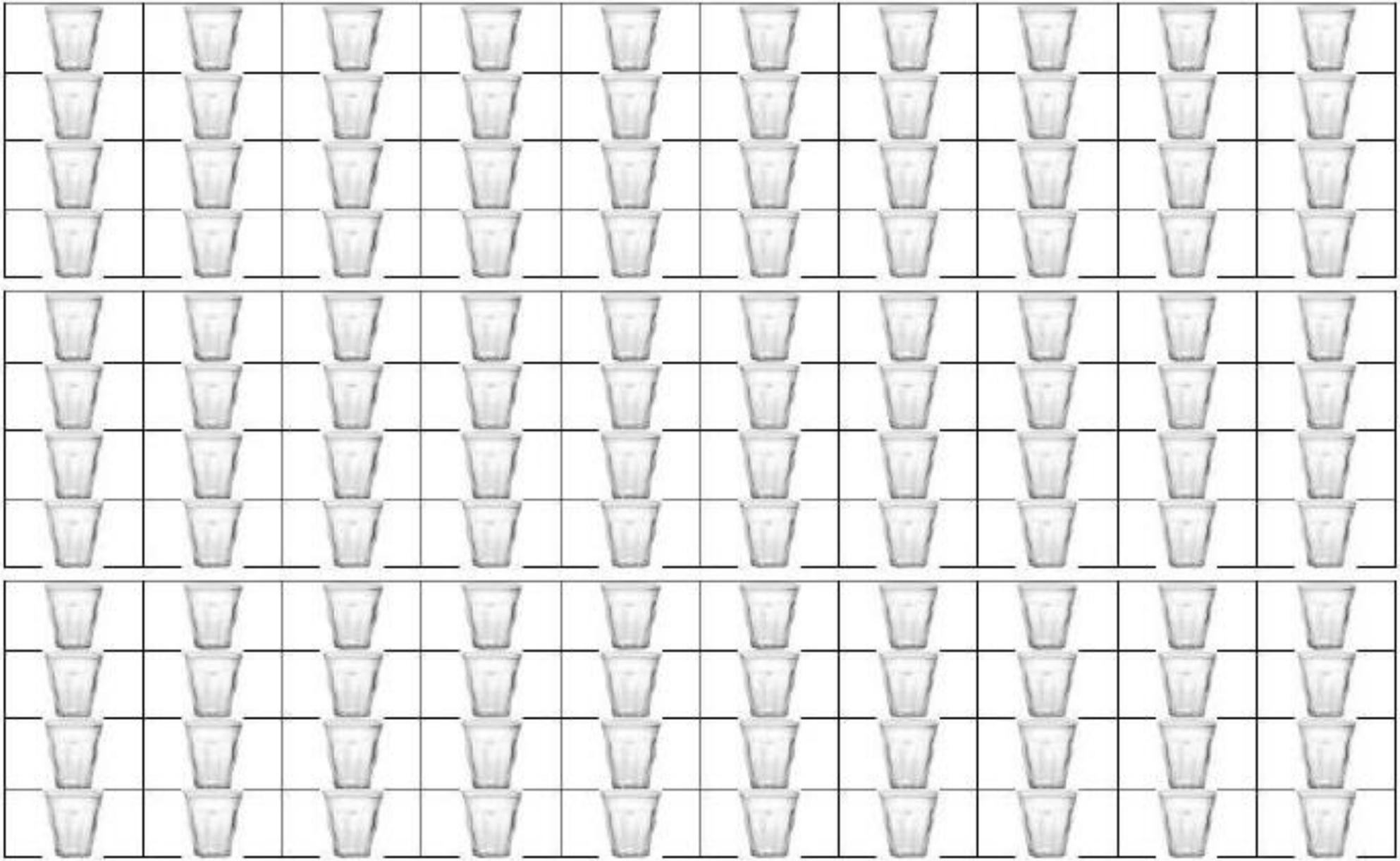

Énigm'Oise

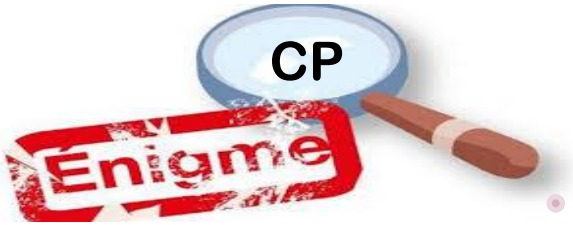

semaine 6

jour 4

Le porte-monnaie

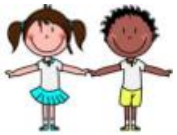

Dans leurs porte-monnaie, Cloé et Adam peuvent avoir des pièces de 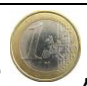 , 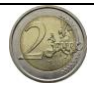 et des billets de 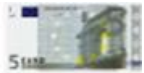 , 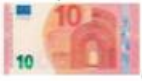 , 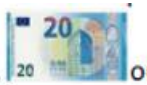 ou 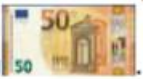 .	
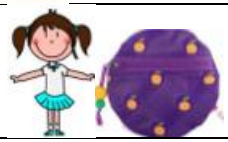	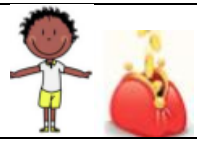
Cloé a dans son porte-monnaie 6 pièces et 2 billets. En tout, elle a 20 euros. Quels sont les pièces et les billets que Cloé a dans son porte-monnaie ?	Adam a dans son porte-monnaie 3 pièces et 2 billets. En tout, il a 75 euros. Quels sont les pièces et les billets qu'Adam a dans son porte-monnaie ?
Colle les billets et les pièces qui sont dans le porte-monnaie de Cloé.	**Colle les billets et les pièces qui sont dans le porte-monnaie d'Adam.**

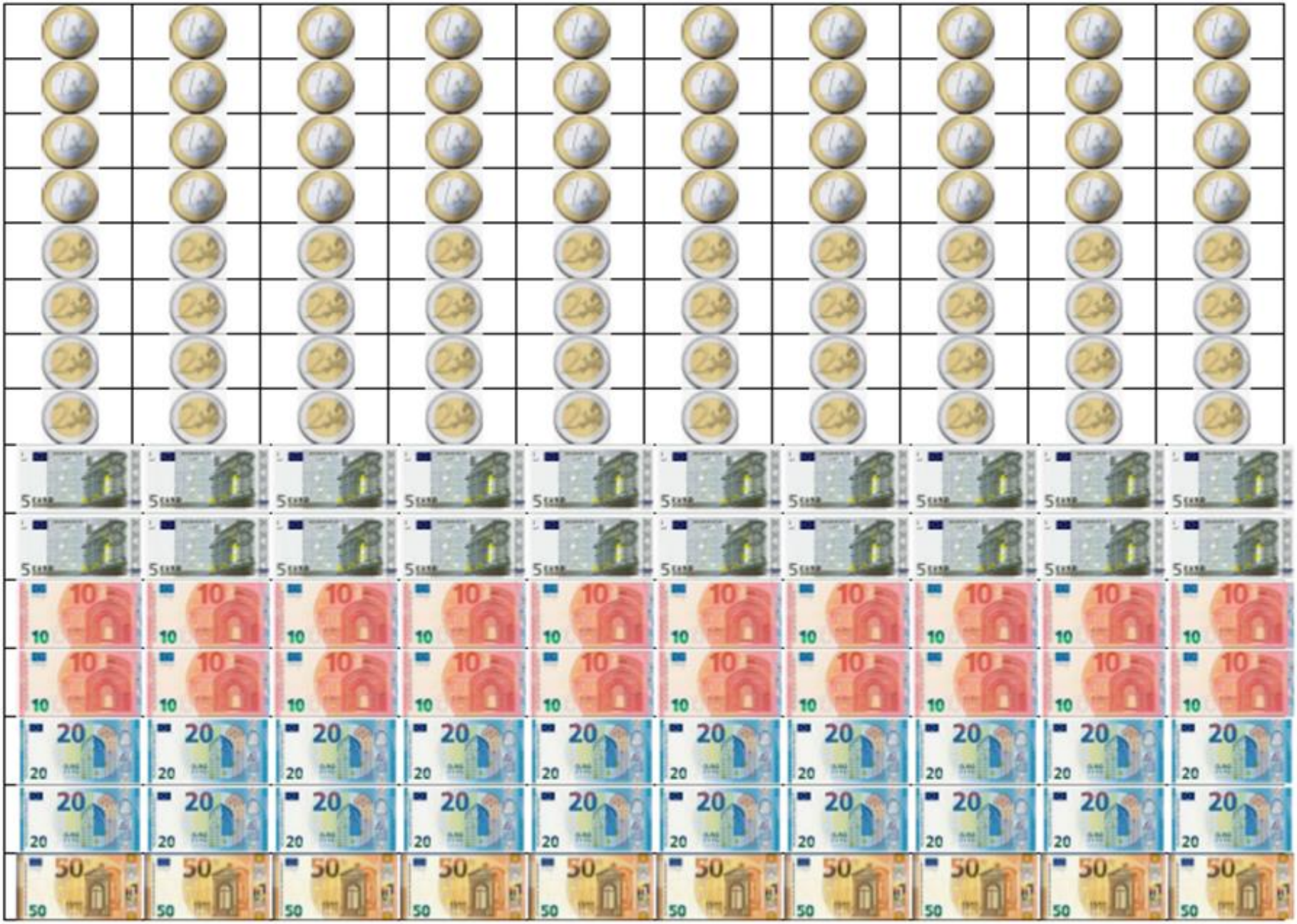